情—自然，コン・理

地 学 答 案 紙 1

問題 I その1

(1)

(2)

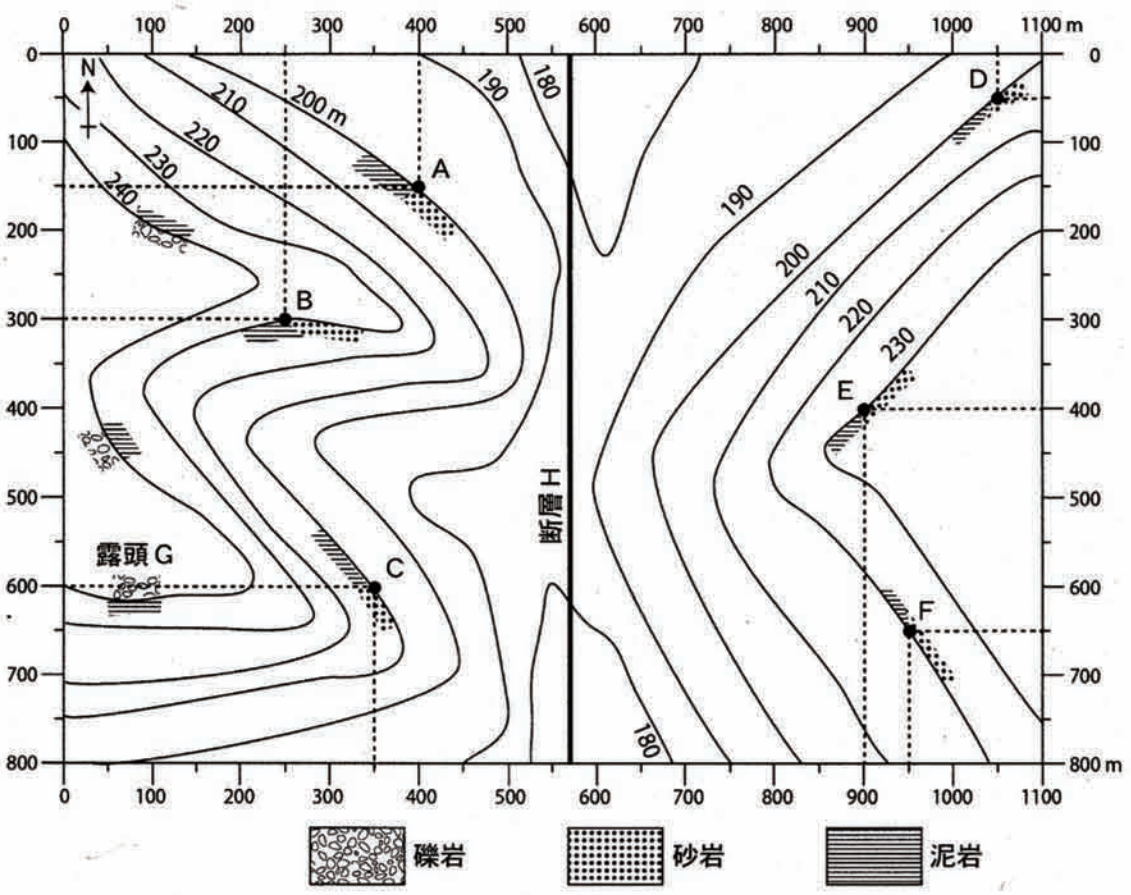

(3)

教学社 本解答用紙は大学からの提供・許諾を得て掲載しています。本解答用紙の無断複製・転載を禁じます。

情—自然，コン・理

地 学 答 案 紙 2

問題 I その2

(4)

(5)

堆積構造の名称	水流の方向	他の堆積構造の例

教学社 本解答用紙は大学からの提供・許諾を得て掲載しています。本解答用紙の無断複製・転載を禁じます。

情—自然，コン・理

地 学 答 案 紙 3

問題 Ⅱ その1

問 1

ア	イ	ウ	エ
オ	カ	キ	

問 2

(1)

(2)

f_2	
赤 道	
北 極	

(3)

教学社 本解答用紙は大学からの提供・許諾を得て掲載しています。本解答用紙の無断複製・転載を禁じます。

情—自然，コン・理

地 学 答 案 紙 4

問題 Ⅱ その2

問 2

(4)

(5)

教学社 本解答用紙は大学からの提供・許諾を得て掲載しています。本解答用紙の無断複製・転載を禁じます。

情—自然，コン・理

地 学 答 案 紙 5

問題 Ⅲ その1

問 1

(1)

ア	イ	ウ
エ	オ	

(2)

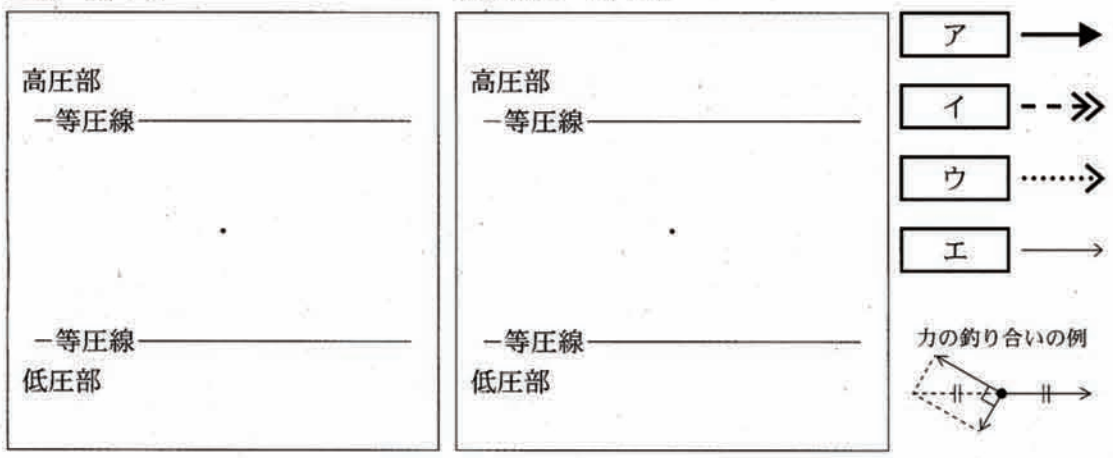

上空：南半球　　地上付近：南半球

(3)

教学社　本解答用紙は大学からの提供・許諾を得て掲載しています。本解答用紙の無断複製・転載を禁じます。

情—自然，コン・理

地 学 答 案 紙 6

問題 Ⅲ その2

問 2

(1)

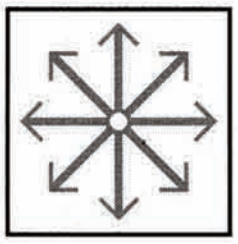

北半球

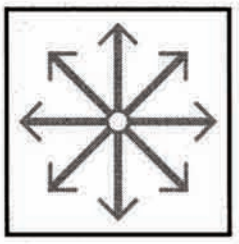

南半球

(2)

教学社　本解答用紙は大学からの提供・許諾を得て掲載しています。本解答用紙の無断複製・転載を禁じます。

情—自然，コン・理

地学答案紙 7

問題 Ⅳ その1

問 1

ア	イ	ウ	エ
オ	カ	キ	

問 2

問 3

教学社　本解答用紙は大学からの提供・許諾を得て掲載しています。本解答用紙の無断複製・転載を禁じます。

情—自然，コン・理

地 学 答 案 紙 8

問題 Ⅳ その2

問 4

(1)

(2)

問 5

教学社 本解答用紙は大学からの提供・許諾を得て掲載しています。本解答用紙の無断複製・転載を禁じます。